MATHEMATIK - Teil A

Punkte: _____

Note: _____

Prüfungsnummer «Kan_Nr»

«Name» «Vorname»

Aufnahmeprüfung 2014

Pädagogische Maturitätsschule Kreuzlingen

Zur Verfügung stehende Zeit: **45 Minuten**.

Die Lösungsgedanken und einzelnen Schritte müssen sauber, übersichtlich und mathematisch korrekt dargestellt werden.

Hilfsmittel: **Keine**.

Gewöhnliche Brüche müssen in den Resultaten stets gekürzt sein. Dezimalbrüche sind der Aufgabe entsprechend sinnvoll zu runden.

Wir wünschen Dir viel Erfolg!

Aufgabe 1 Punkte (mögliche)

Gegeben ist die Gleichung

$$px - 8 = 2(qx + 2x - p)$$

Bestimme x für folgende Fälle und gib die Lösung an:

a) $\mathrm{p} = \mathrm{q} = 0$ _____ (2)

b) $\mathrm{p} = \mathrm{q} = 4$ _____ (3)

Aufgabe 1 Punkte (mögliche)

Die Gleichung lautet nach wie vor

$$px - 8 = 2(qx + 2x - p)$$

Bestimme x auch für die folgenden Aufgaben und gib die Lösung an:

c) $\mathrm{p} = 1$ und $q = -2$ _____ (2)

d) $\mathrm{p} = \frac{5}{2}$ und $q = \frac{4}{3}$ _____ (4)

Aufgabe 2

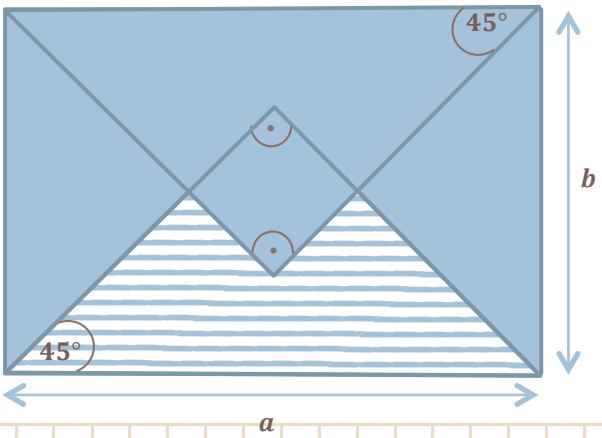

Punkte (mögliche)

Wie gross ist die schraffierte Fläche, wenn a = 6 cm und b = 4 cm ist? _____ (11)

Aufgabe 3 Punkte (mögliche)

a)

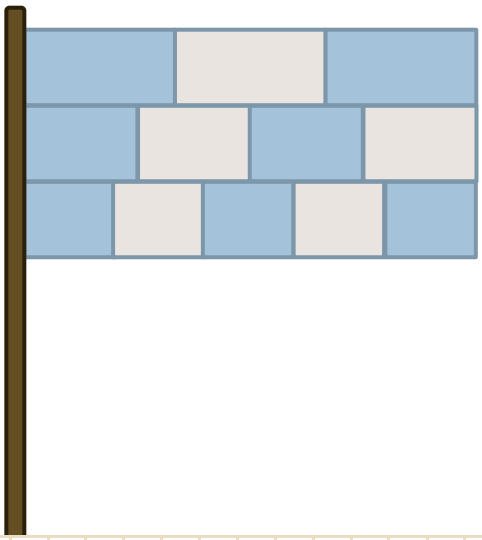

Eine Stofffahne besteht aus drei gleich breiten Streifen, die in drei, vier bzw. fünf jeweils gleich grosse Teile geteilt sind.

a_1) Welchen Flächenbruchteil macht der dunkle Stoffanteil in Bezug auf die ganze Fahnenfläche aus?

a_2) Die Lösung von a_1) entspricht wie viel Prozent der ganzen Fahnenfläche?

_____ (7)

b) In der Zahlenfolge 1, 2, 2, 3, 3, 3, 4, 4, 4, 4, 5, 5, 5, 5, 5, 6, 6, … erscheinen die natürlichen Zahlen fortlaufend jeweils sooft wie die Zahl angibt. Bestimme die 100. Zahl in dieser Zahlenfolge.

_____ (3)

Aufgabe 4 Punkte (mögliche)

a) Gegeben sind die vier Zahlen 1, 2, 3 und 4. _____ (6)

a_1) Auf wie viele Arten kann man von den gegebenen Zahlen drei verschiedene auswählen, wenn nicht beachtet wird, in welcher Reihenfolge, die Zahlen gezogen werden? Schreibe alle möglichen Zahlenkombinationen auf.

a_2) Du wählst jeweils zwei der vier oben genannten Zahlen aus und bildest damit zweistellige Zahlen. Wie viele zweistellige Zahlen kann man aus den vier Zahlen bilden, wenn

$a_{2.1}$) keine Wiederholungen erlaubt sind (d.h. wenn in einer zweistelligen Zahl jede der oben genannten vier Zahlen nur einmal vorkommen darf).

$a_{2.2}$) Wiederholungen erlaubt sind (d.h. ich kann die zweistellige Zahl auch aus zwei gleichen einstelligen Zahlen bilden).

Tipp: Die Lösung kann durch systematisches Probieren gefunden werden.

b)

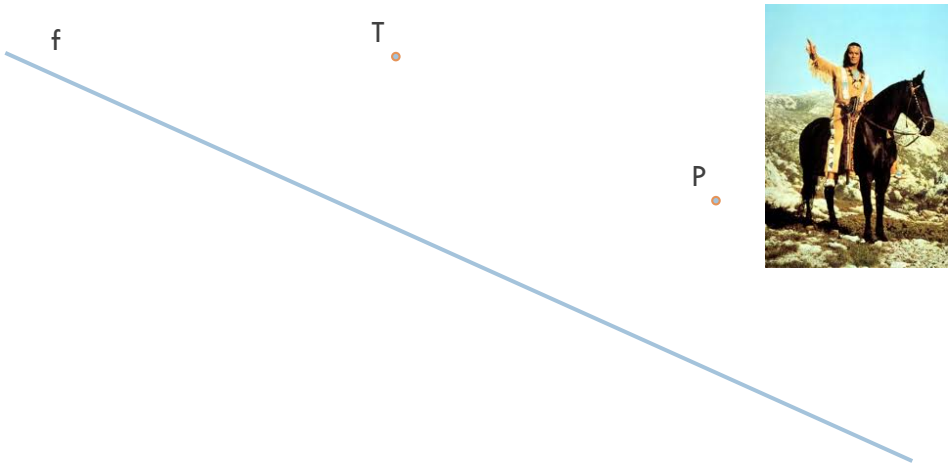

Winnetou will von seinem Pueblo P nach Tucson T reiten und dabei möchte er auf dem Weg sein Pferd am Fluss f tränken.

Konstruiere den kürzesten Weg, markiere diesen farbig. _____ (4)

Aufgabe 5 Punkte (mögliche)

Erstelle für alle Teilaufgaben von a) bis d) eine Gleichung für die gesuchte Zahl x. Berechne anschliessend nur die Lösungen der Teilaufgaben c) und d):

_____ (8)

a) Wenn man zu einer Zahl 3 addiert und das 4-fache des Resultats nimmt, erhält man das 5-fache der ursprünglichen Zahl.

b) Das 3-fache einer um 4 vergrösserten Zahl ist gleich 12 plus dem 3-fachen der Zahl.

c) Wenn man zum 4,5-fachen einer Zahl 3,5 addiert, erhält man das 2,5-fache der ursprünglichen Zahl.

d) Wenn man das Alter von Hannes verachtfacht und 6 Jahre abzieht, so erhält man das Alter seines Vaters. Der Grossvater von Hannes ist 78 Jahre alt und wurde mit 28 Jahren Vater von Hannes' Vater. Wie alt ist Hannes?